# Activités thaMographe

**<u>Première activité : l'arc en ciel</u>**

On peux dessiner un arc en ciel en traçant plusieurs demis cercles.

*<u>Modèle :</u>*

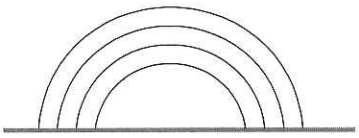

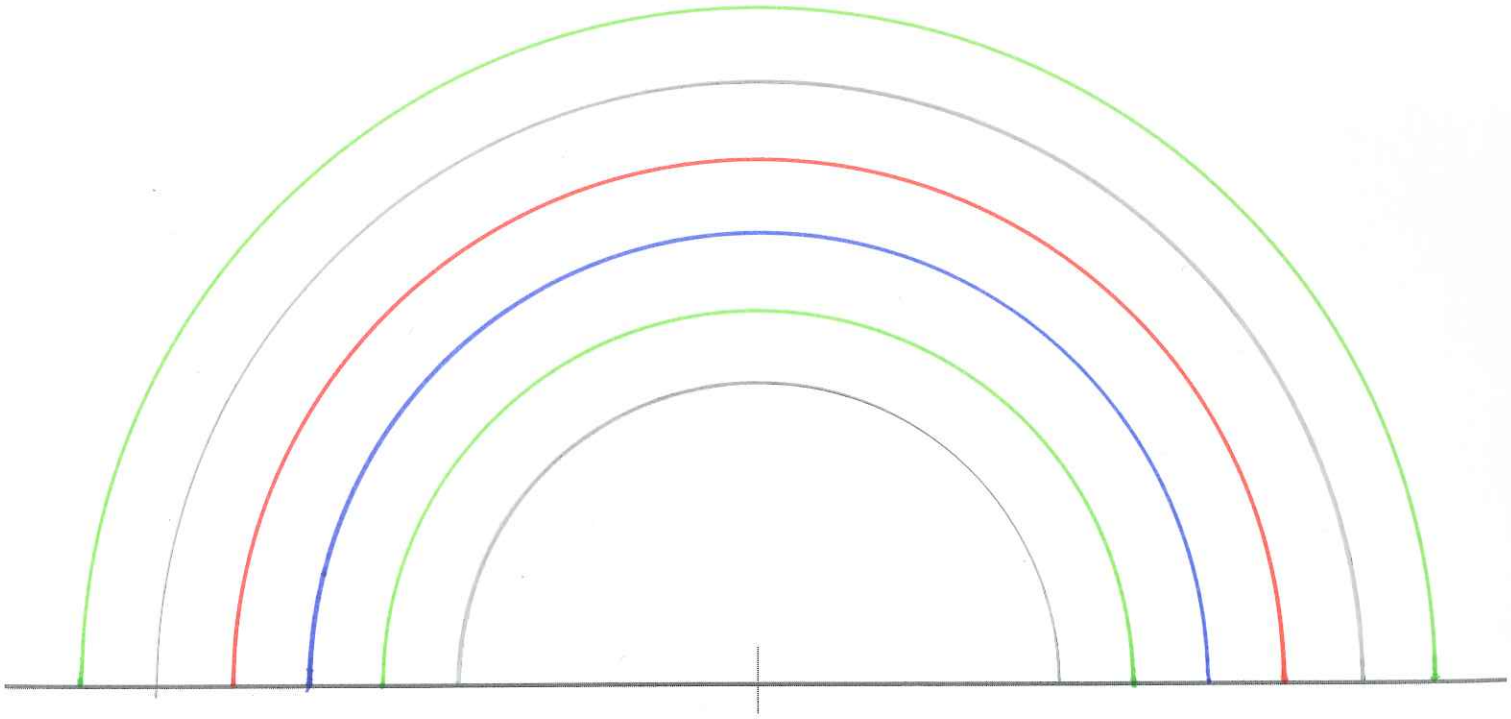

*<u>Mon arc en ciel :</u>*
(conseil : on peut par exemple tracer des demis cercles de rayon 4 cm ; 5 cm ; 6 cm ; 7 cm ; 8 cm ; et 9 cm)

**Deuxième activité : la rosace**

*Modèle :*

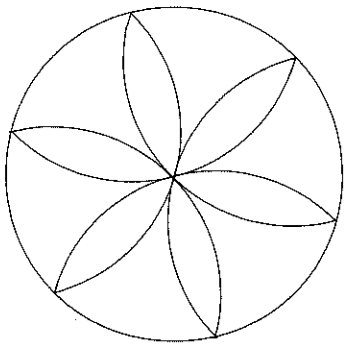

*Ma rosace :*

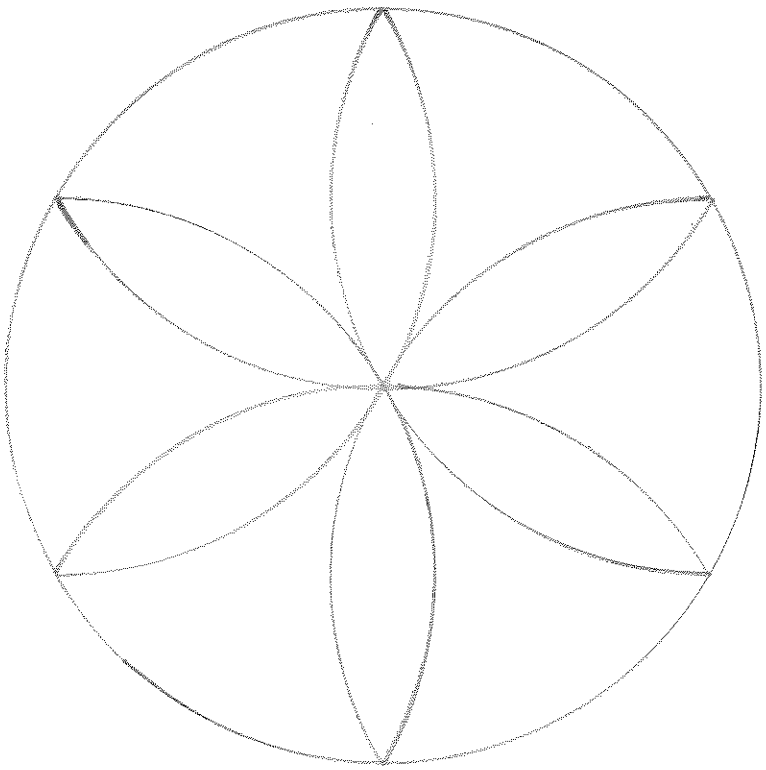

**Troisième activité : le cœur**

*Modèle :*

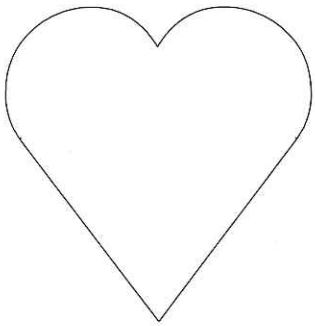

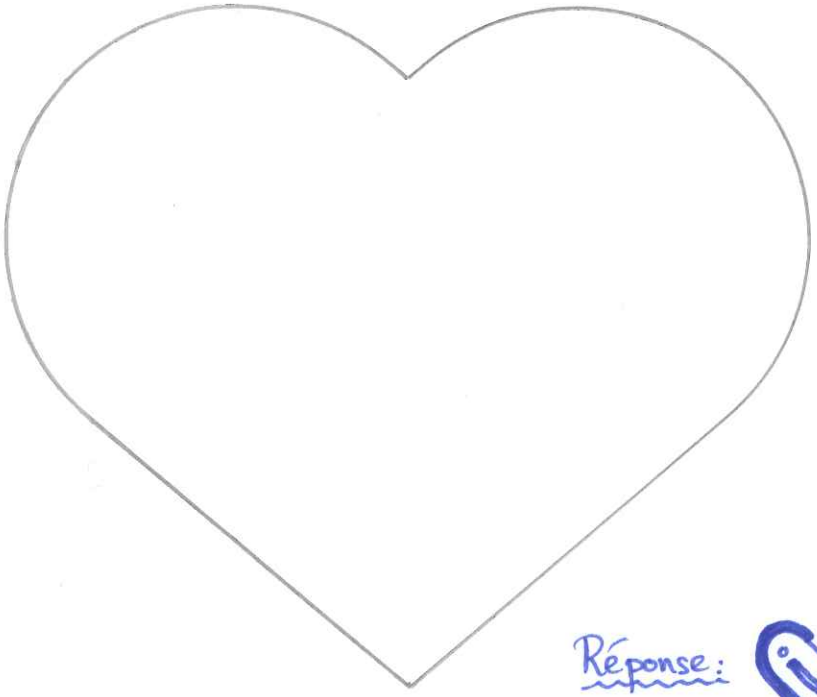

*Mon cœur :* (#'°'-'°'#)

(indice : il y a une astuce pour faire ce cœur très rapidement, essaye de la trouver !...)

Réponse :

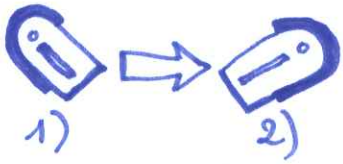


**Petit Quizz :**

1) Combien y a t-il d'angles droits dans le thaMographe ? → 2
2) Les trous du trace-cercles sont numérotés de combien à combien ? → de 10 à 110
3) Quel est le numéro du trou juste à droite du trou 78 ? → 78+5=83 (vérifié sur le thaMographe)